浮沉大發現 Sink and Float Exploration

兒童天地 Children's Gallery

1.

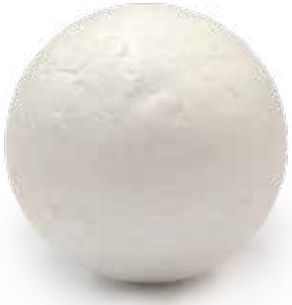

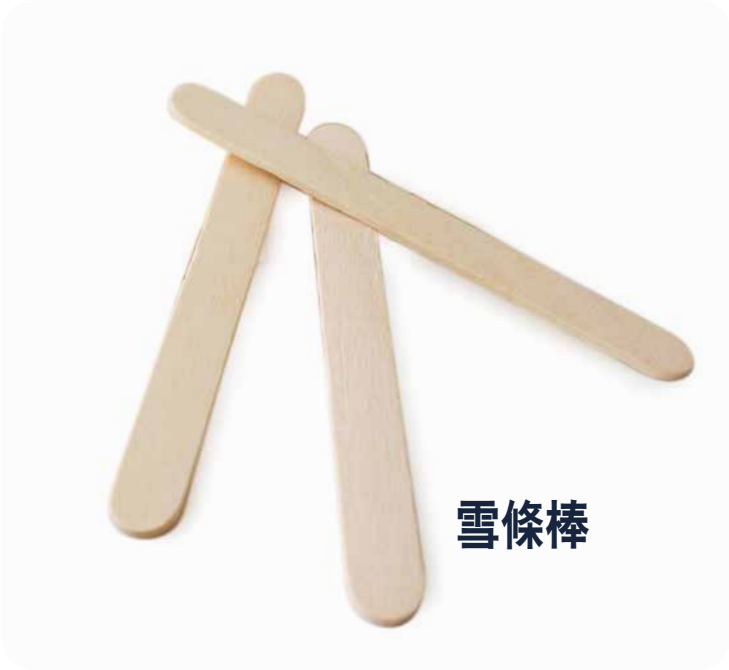

如果將下面圖中的物件放進水裏，到底哪一些是浮起來的？請用筆 圈起來。

發泡膠球

雪條棒

萬字夾

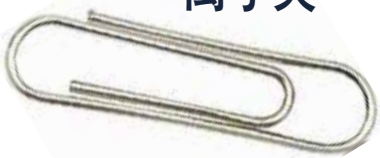

乒乓球

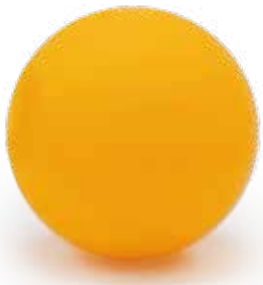

波子

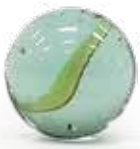

浮沉大發現 Sink and Float Exploration

兒童天地 Children's Gallery

2. 以下兩張圖，哪一個代表密度高？
請在方格內加上“✓”。

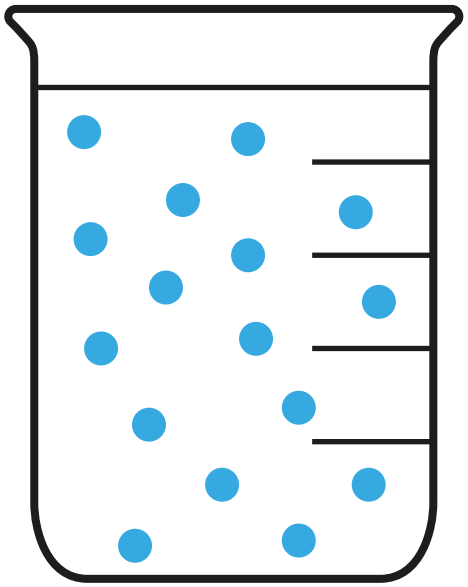

☐

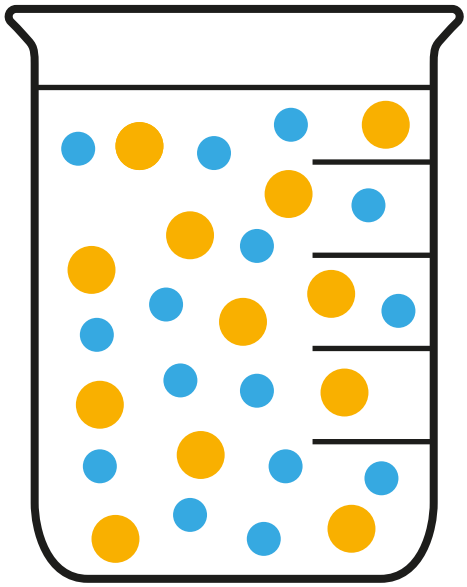

☐

浮沉大發現 Sink and Float Exploration

請看以下問題，並圈出正確的答案。

3.

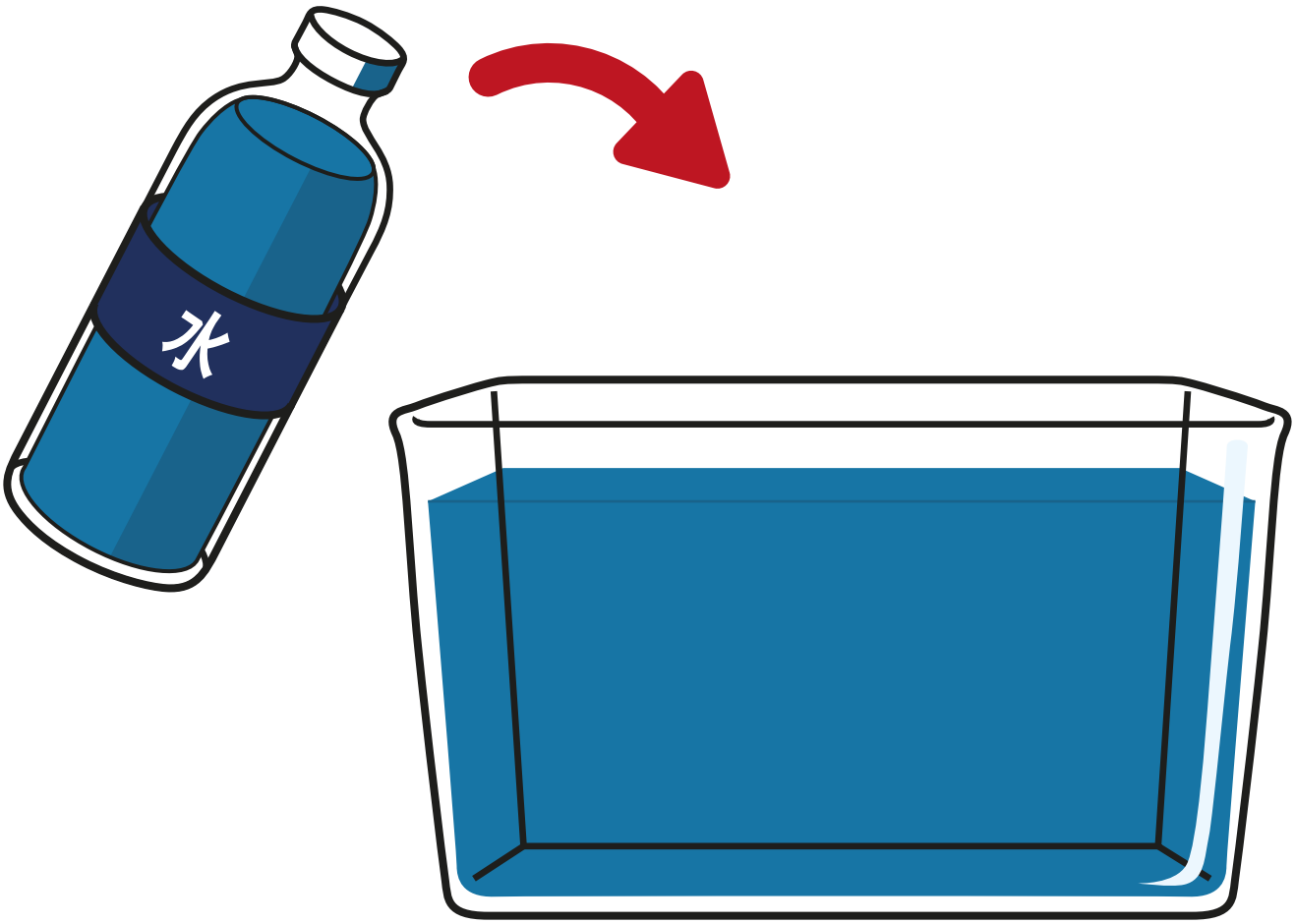

如果將裝滿水的水樽放入裝滿水的水缸，
水樽是會浮還是沉呢？為甚麼?

水樽會(浮/沉)，因為裝滿了水後的水樽整體密度比水(高/低)。

浮沉大發現 Sink and Float Exploration

兒童天地 Children's Gallery

4.

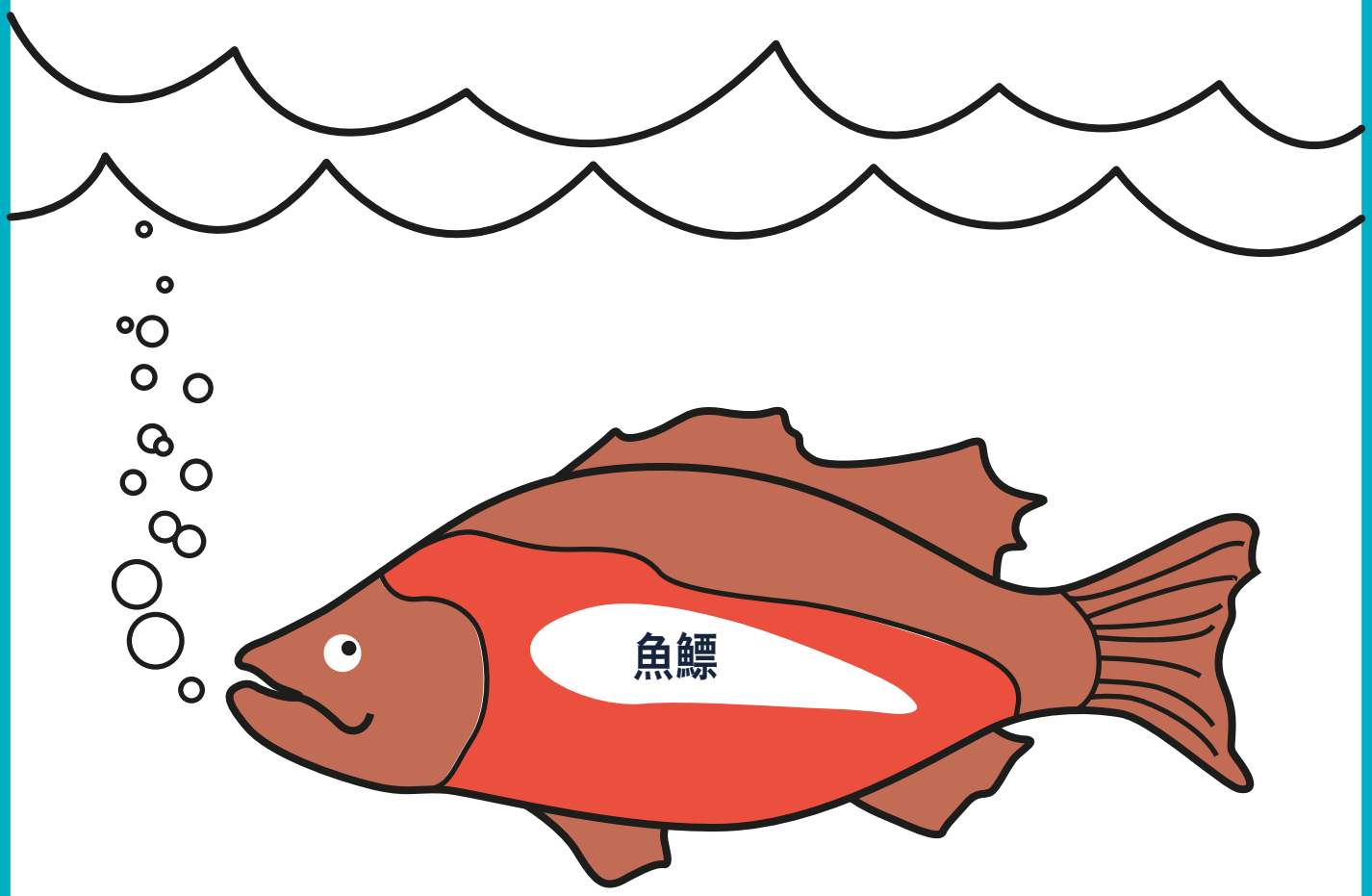

魚鰾是怎樣令魚浮起的？

魚鰾(充滿/排出)空氣，令魚浮起。